Exercices : les euros €

1) Combien y a-t-il d'argent ?

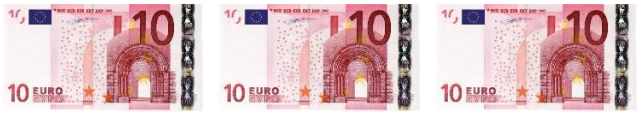

=----------30----------€

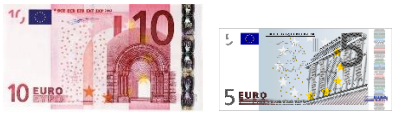

=----------15----------€

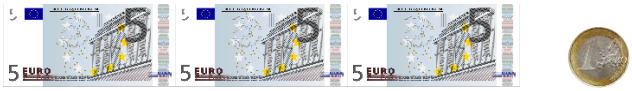

=----------16----------€

2) Dessine les billets et le pièces pour avoir la somme indiquée.

C'est une solution possible, il en existe plusieurs

13€ 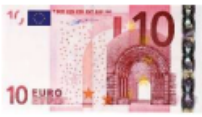	7€ 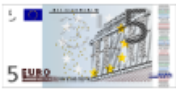	3€ 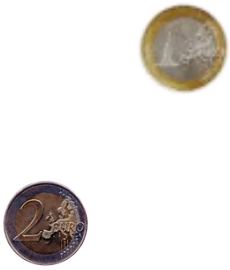
24€ 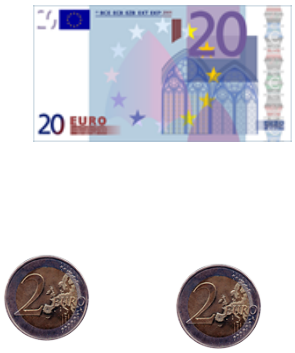	11€ 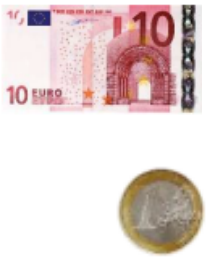	16€ 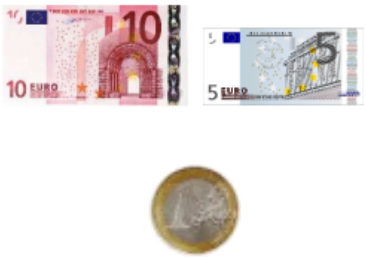

3) Dessine 2 manières différentes pour avoir chaque somme.

	1ère manière	2ème manière
6€	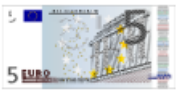 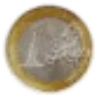	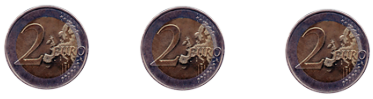
16€	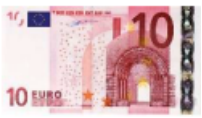 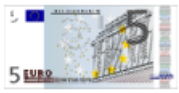 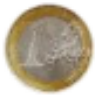	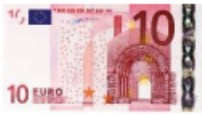 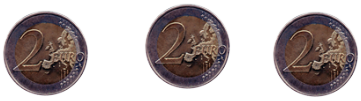

4)

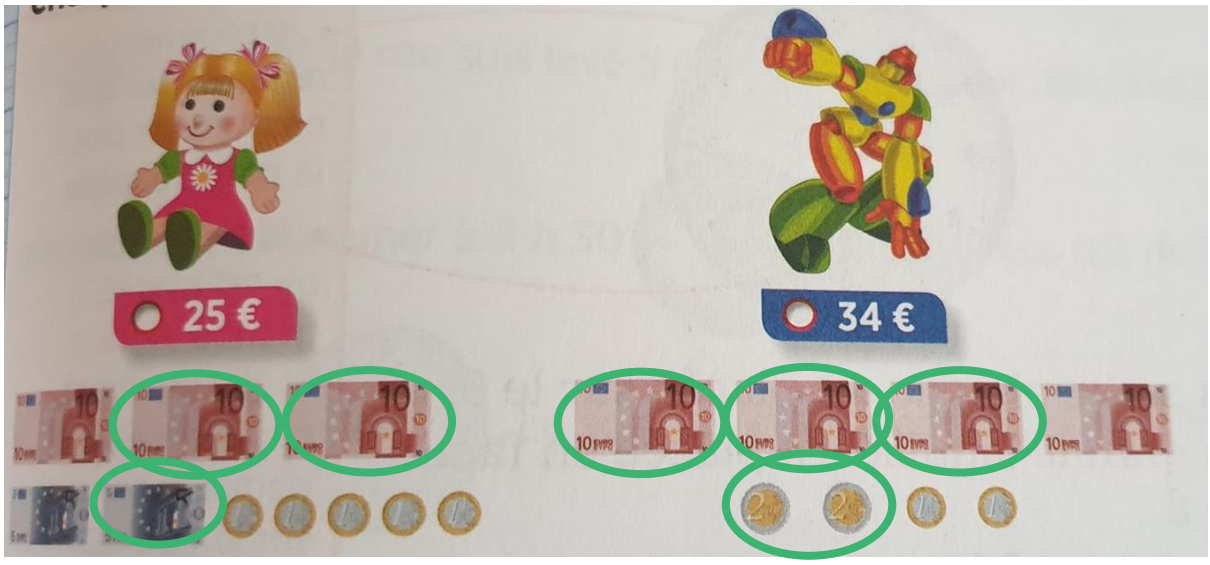

Entoure le nombre de pièces ou de billets qu'il te faut pour chaque achat

C'est une solution possible, il en existe plusieurs