Prénom : CORRECTIF n° ___ Éveil géographique

Se repérer : les points de vue

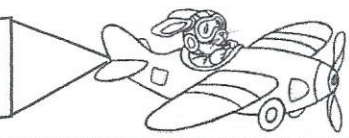

Je retiens :

Vue de face	Vue du haut	Vue du bas	Vue de dos	Vue de profil = vue de côté
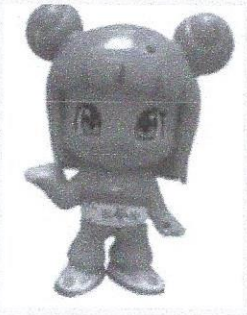	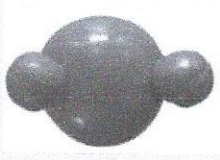	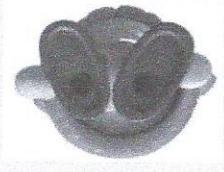	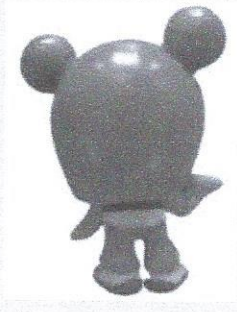	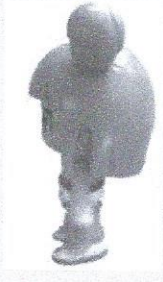

1)

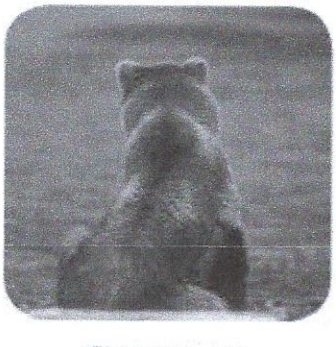

Voici des images, écris l'angle de vue selon lequel tu vois l'objet.
Choisis parmi les propositions suivantes :

vue de face - vue de profil - vue de dos - vue d'en haut - vue d'en bas

C'est une vue de dos.

de la nourriture

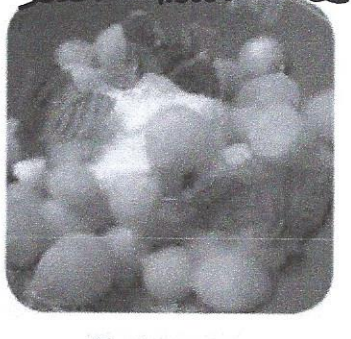

C'est une vue d'en haut.

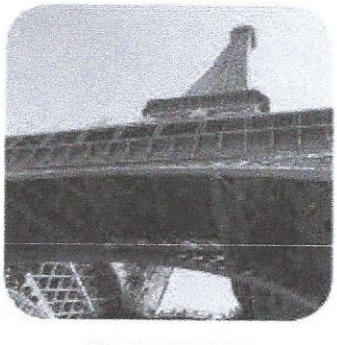

C'est une vue d'en bas.

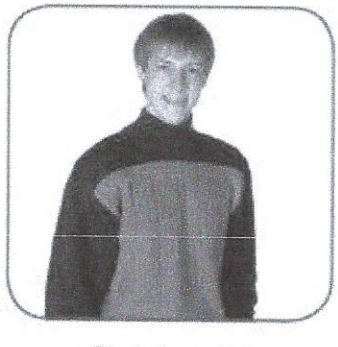

C'est une vue de face.

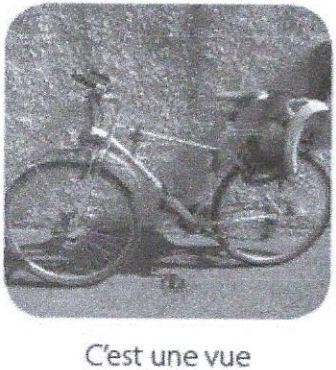

C'est une vue de profil.

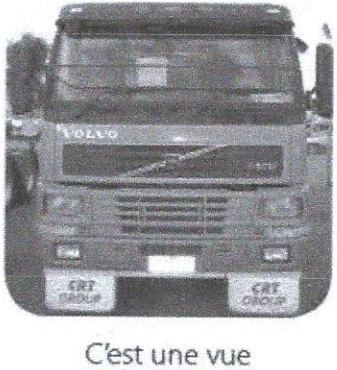

C'est une vue de face.

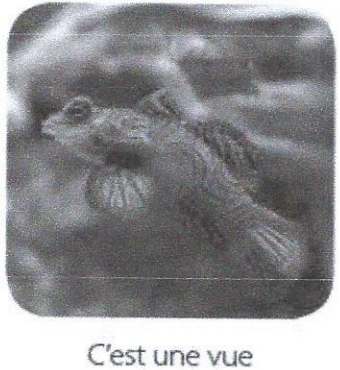

C'est une vue de profil.

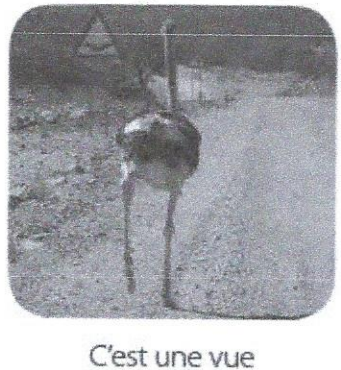

C'est une vue de dos.

2) Observe cette image.

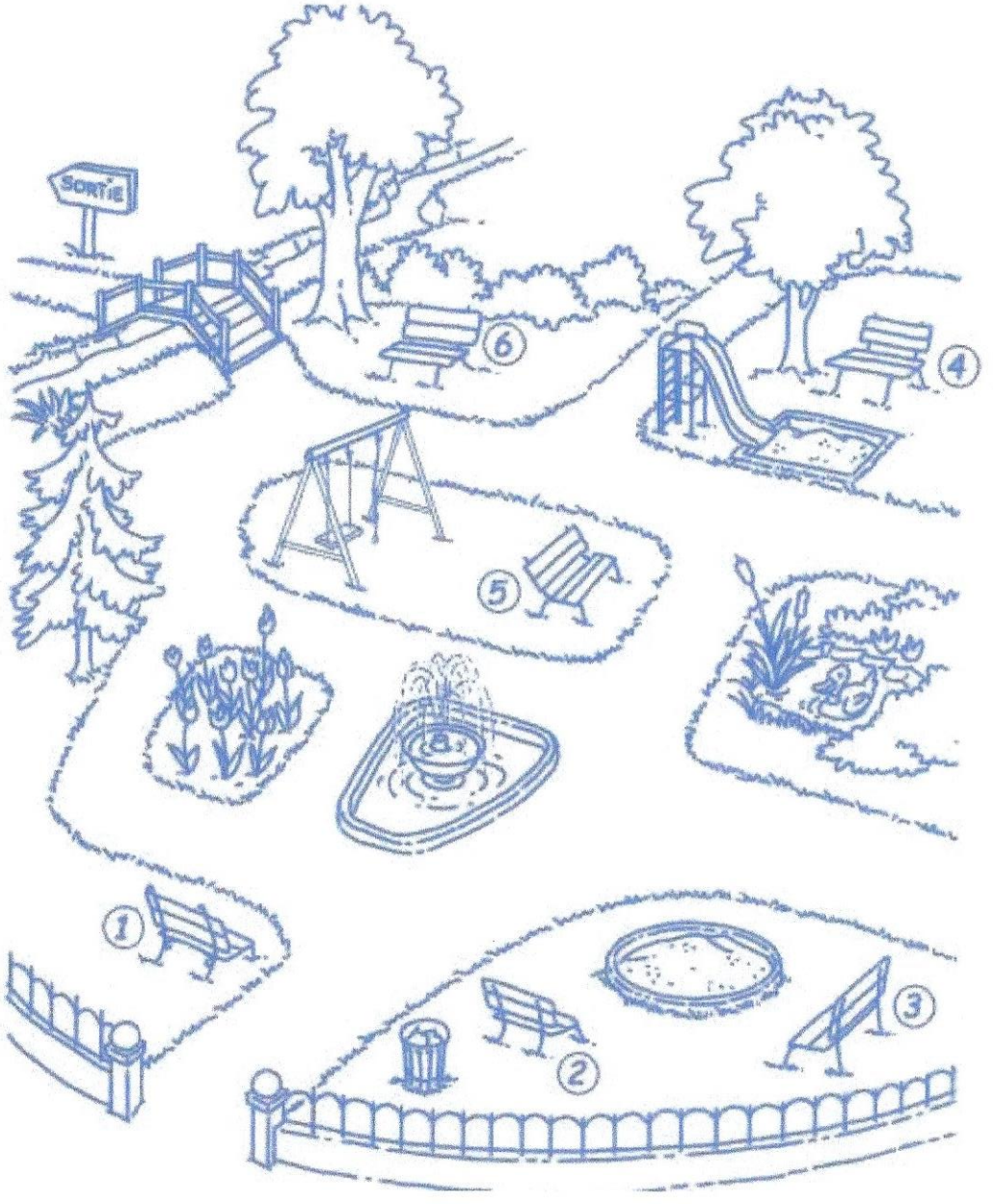

Colorie la bonne réponse.

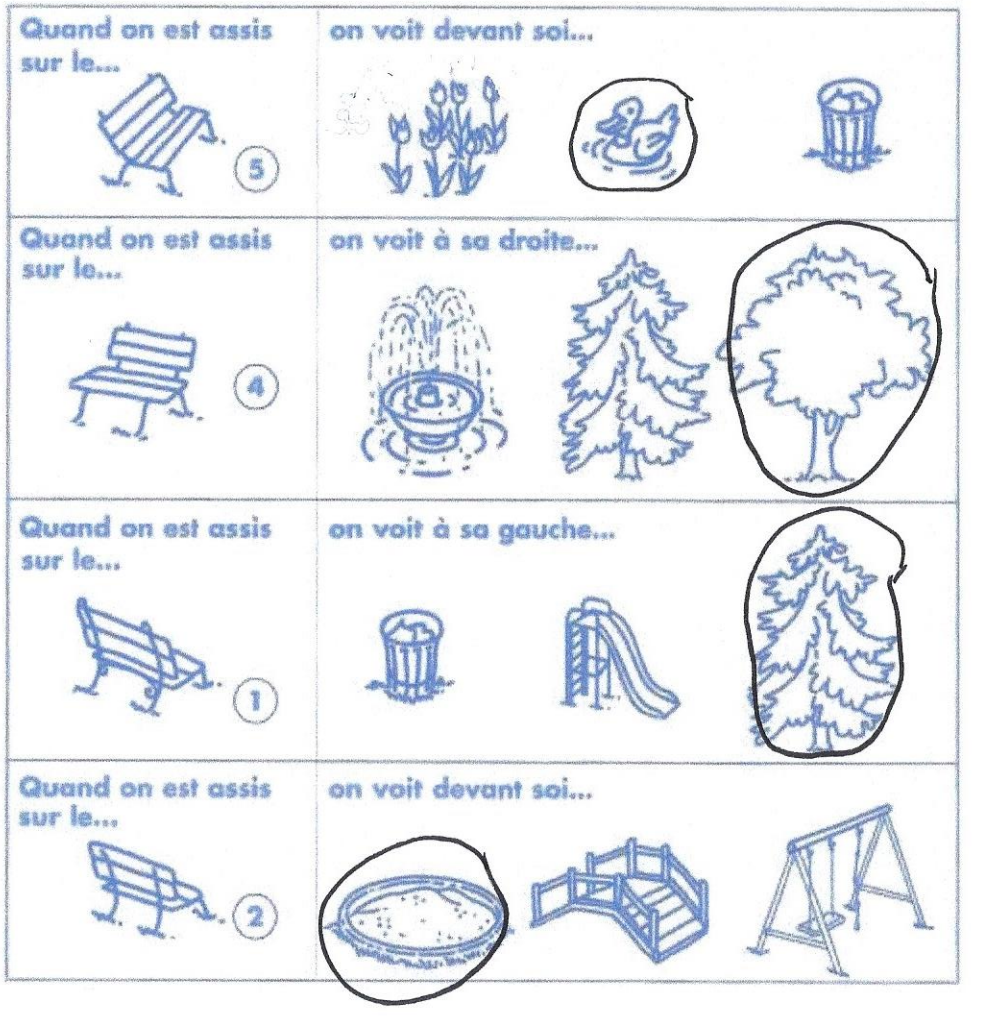